Rechenschlangen 0-50

Verfolge den Schuss und löse gleichzeitig die Aufgaben.
Ist die Zahl am Ende richtig, erhältst du einen Punkt.

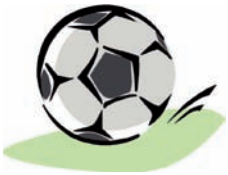

32 +14 46 -28 18 -5 13

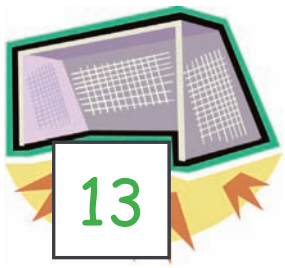

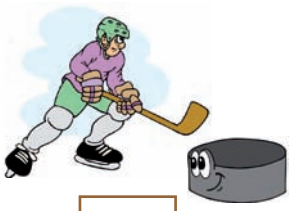

7 +42 49 -38 11 -7 4 +24 28

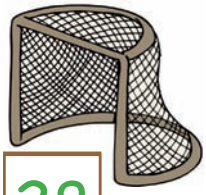

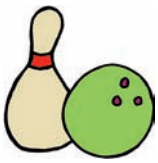

12 -9 3 +38 41 -18 23

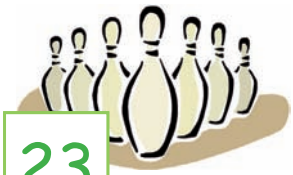

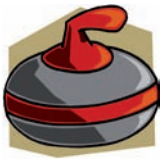

25 +23 48 -26 22 +28 50

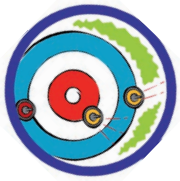

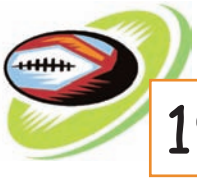

19 +18 37 +12 49 -15 34

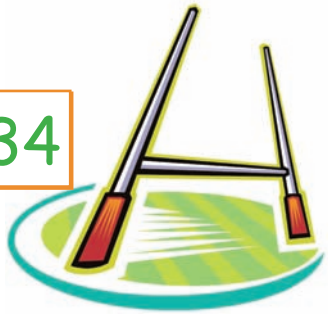

Wieviele Punkte hast du erhalten?

JI © Aduis